基隆市立武崙國民中學111學年度第一學期第三次段歷史科 考試卷

__7_年 ___班 座號：___ 姓名：

一、選擇，每題2分

1. (　) 清代臺灣時常發生械鬥的情形，其發生原因很多。 下列何者為其原因？
(甲)移民的祖籍語言不同；(乙)移民爭奪水源田地；(丙) 原住民挑釁漢人；(丁) 移民爭奪商業利益　(A)甲乙丙 (B)甲乙丁 (C)甲丙丁 (D)乙丙丁

2. (　) 臺灣的地名由來往往有歷史淵源，例如「七股」、「頭份」等地名就和土地開墾有關係。請問：這幾個地名與土地開墾的何種特色有關係？ (A)合資開墾(B)祕密結盟 (C)漢原合作 (D)跨越番界

3. (　) 冠冠的暑假作業介紹臺灣各地的古蹟，(甲)台南孔廟；(乙)安平英國德記洋行；(丙)鹿港泉郊會館；(丁) 熱蘭遮城。若按照出現的時間先後順序編排，何者正確？
(A)甲乙丙丁 (B)乙丙甲丁 (C)丙乙甲丁 (D)丁甲丙乙。

4. (　) 由「一府二鹿三艋舺」的稱呼，可以看出清代臺灣社會發展情況。下列何者正確？(甲)臺灣的開發由南發展至北；(乙)二鹿是指鹿耳門；(丙)港口發展，聚落街市也相繼形成
(A)甲乙 (B)乙丙 (C)甲丙 (D)甲乙丙

5. (　) 清初許多閩粵移民願意冒險橫越海流湍急的臺灣海峽，偷渡到來臺開墾，其主要原因為何？
(A)福建、廣東人口眾多，謀生不易 (B)福建、廣東災害頻繁 (C)為了反清復明建立據點 (D)中國大陸政權轉替戰亂連年

6. (　) 清代臺灣漢人移民共同供奉的神明有下列哪些？(甲)媽祖；(乙)土地公；(丙)清水祖師；(丁)王爺
(A)甲乙丙 (B)甲乙丁 (C)甲丙丁 (D)乙丙丁

7. (　) 怡君與同學聊天時提到：「我所屬的族群約占臺灣人口的六分之一，先民來臺開墾時，多在較偏僻的丘陵和山區，也因此培養出刻苦耐勞的儉樸精神。過去由於生活困苦，男性常離鄉背井四處打工，所以女性不但料理家務，也下田耕種，工作時喜歡哼唱山歌則是我們的特色之一。」根據上述內容判斷，他最可能屬於哪一族群？
(A)外省人　(B)客家人　(C)原住民　(D)閩南人。

8. (　) 金廣福公館，是一位於新竹縣北埔鄉的國定古蹟，由廣東人姜秀鑾及閩南人林德修、周邦正在清代官方支持之下共同設立的。請問：金廣福的組成代表漢人哪一種開墾方式？ (A)合資建立墾號 (B)占有無主地 (C)強占原住民土地 (D)越界開墾

9. (　) 清政府對於移民來臺的限制頗多，但仍有許多單身男性為了生計，隻身偷渡來臺，由於臺灣的漢人女子很少，於是漢人男子常與原住民女子結婚生子。請問：因此出現了何種現象？ (A)輸人不輸陣，輸陣歹看面 (B)有唐山公，無唐山媽 (C)唐山過台灣，心肝結歸丸 (D)仙拚仙，拚死猴齊天

10. (　) 小豪參加旅行社所舉辦的淡水之旅，抵達當地後，導遊帶領他們到某棟建築物前，並解說：「這位傳教士的人生期許是『寧願燒盡，不願銹壞。』因此積極在臺傳教，並創辦各種教學場所，如你們眼前所看到的牛津學堂就是他所興建的。」請問：導遊介紹的傳教士是下列何人？
(A)馬雅各　(B)沈從文　(C)沈有容　(D)馬偕。

11. (　) 為了祈求生活與事業平安順利，來自潮州的謝老闆在臺灣的住處供奉由原鄉請來的神像。這應該是指哪位神祇？　(A)開漳聖王　(B)三山國王　(C)有應公　(D)保生大帝。

12. (　) 清廷治臺時期，臺灣開港通商後所帶來的影響，下列敘述何者正確？　(A)基督教首度傳入臺灣，並以羅馬字母拼注漢語傳播福音　(B)清朝治台階段，此時進入清領後期　(C)貿易範圍僅局限在中國大陸的華南地區　(D)各地出現的「郊」，主要是進行對歐、美各國貿易的機構。

13. (　) 「臺灣府儒學，康熙24年設。25年，題准歲科試各額，進童生20名曰附生。」一份歷史文獻如此記載，顯示在臺灣納入清朝版圖後不久，官方即設立儒學以提倡文教。請問：當時「臺灣府儒學」應設於今日何處？　(A)臺南市　(B)臺北市　(C)臺中市　(D)高雄市。

14. (　) 歸化清帝國的原住民稱作「熟番」，大多為平埔族。他們除了要向政府繳納稅收之外，還需服勞役，長期受到勞力的壓榨與不當差遣，最終發生了抗官事件，以下列何者為例？ (A) 麻豆社之役 (B)霧社事件 (C) 大甲西社事件(D)朱一貴事件

15. (　) 歷史老師說道：「臺灣在清帝國統治初期，考上舉人與進士的人數少之又少，甚至還要設立保障名額，但自嘉慶、道光年間以後，有愈來愈多的 臺人子弟可以通過科舉。」造成此種改變的原因為何？
(A)械鬥平息，社會較為安定　(B)渡臺禁令，禁止攜眷來臺
(C)洋行林立，帶動讀書風氣　(D)經濟改善，教育機構增設。

16. (　) 「歷史人文深度探尋」節目正在介紹一座位於新竹市的進士第，據說是第一位以臺灣本籍的身分考上科舉的人，此人是誰？ (A)陳永華 (B)鄭用錫 (C)林爽文 (D)沈光文。

17. (　) 清領時期臺北人張小富到省城參加鄉試，第一次他遠赴福州應考，結果落榜；第二次他則在臺北應試，終於榜上有名。請問：張小富第二次應考地點的改變，是因為哪一事件的發生，使得臺灣設省而有所調整？ (A)鴉片戰爭 (B)英法聯軍 (C)清法戰爭 (D)牡丹社事件。

18. (　) 十九世紀有「北臺第二富豪」之稱的李春生，擔任寶順洋行總辦，經營開港後臺灣最大宗的出口品。下列敘述何者正確？ (A)李春生經營蔗糖的外銷 (B)李春生經營的商品由淡水出口 (C)艋舺可能是他的商品加工集散區 (D)李春生財源廣進時應是在清領前期。

19. (　) 一本書籍記載某位歷史人物的事蹟如下：「西元 1865 年 5 月，他以基督教長老會傳教士與醫生的雙重身分來到臺灣，他在高雄旗後(今旗津)登陸後，選定臺灣府作為福爾摩沙醫療宣教的起點。後來，他頂讓一間民房，開辦看西街醫館，為全臺第一間西式醫院，他將醫館、藥局和禮拜堂結合為一，展開在臺灣醫療宣教之序幕。請回答下列問題：此篇短文應該是描述何人的事蹟？ (A)馬偕 (B)巴克禮 (C)甘維霖 (D)馬雅各。

20. (　) 「臺灣在戰後再度進入國際貿易市場，海關、領事館等機構正式出現。不僅各國商人可以到通商口岸做買賣，西洋傳教士也能自由進出傳教，馬偕牧師即為著名代表之一。」上述現象發生於臺灣哪一時期？ (A)荷蘭統治時期 (B)鄭氏統治時期 (C)清朝統治後期 (D)日本統治時期。

21.

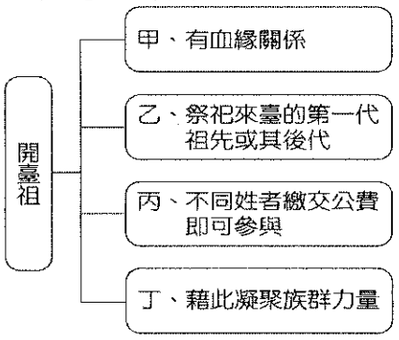

(　) 惠君老師在複習清代的宗族組織時，繪製階層圖以加深同學印象。請問：同學聽講所抄寫的筆記中，何者有誤？
(A)甲 (B)乙 (C)丙 (D)丁

22. (　) 清領時代前期，臺灣對中國大陸貿易量大增，但在臺灣開港後，北部港口的貿易額大增，逐漸超越南部，政治、經濟重心也移往北部。請問：造成臺灣開港後，政治、經濟重心北移，與哪一項商品的輸出占當時輸出總額的一半以上有關？ (A)茶葉 (B)稻米 (C)樟腦 (D)蔗糖。

23. (　) 「面對漢人拓墾者的蠶食鯨吞，一些噶瑪蘭人在 1840 年(道光 20 年)左右前來到後山的奇萊平原，重新建立家園。」下列選項中何者符合題文所述的噶瑪蘭人移動方向？
(A)宜蘭→基隆 (B)宜蘭→花蓮 (C)南投→花蓮 (D)臺南→南投

24. (　) 清朝統治臺灣初期，曾明令禁止男子攜眷來臺，其後清廷為了積極建設，取消該項限制。此項禁令的取消，對日後臺灣發展帶來什麼樣的影響？ (A)人口擴增，拓墾加速 (B)族群械鬥，日趨激烈 (C)性別失衡，男多於女 (D)漢人活動範圍受限制。

25. (　) 阿卡魯是清代臺灣的原住民青年，如果他想要進入專門為原住民設置的學校就讀，他應該進入哪一個機構就讀？ (A)書院 (B)儒學 (C)社學 (D)義學。

26. (　) 沐慈與媽媽利用暑假到鹿港旅遊，看到鹿港有一處隘門，媽媽告訴沐慈以前的鹿港共有五十七座隘門，但現今僅存一座。隘門白天開啟，夜晚關閉，只留下一小孔用以監視出入者，兼具境界與防禦的雙重功用。由隘門的設置可以反映出清代臺灣的哪一種現象？
(A)移民來臺的艱辛　(B)械鬥頻繁的情形
(C)商業繁榮的現象　(D)土地開墾的普遍。

27. (　) 清帝國統治臺灣時期，對臺灣原住民的類別，主要是以下列何者進行區分？
(A)族群活動的區域 (B)是否有繳納賦稅 (C)是否有參加社學的教育 (D)原住民個人的現居地

28. (　) 清帝國統治時期在開港通商後，漢人與原住民之間的衝突加劇，主要的原因與何者有關？
(A)外國勢力的煽動，使原住民對漢人心生不滿
(B)劃界封山政策導致原住民的生活領域受到剝奪
(C)經濟利益驅使漢人不顧禁令入山開墾，侵犯到原住民的生活領域
(D)傳教士的傳播基督教，讓原住民開始排斥漢人的民俗宗教

29.

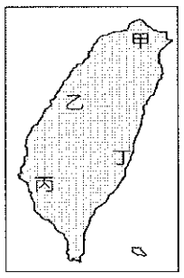

(　)某港口在荷治時期與鄭氏時期已經是臺灣與島外的運輸貿易中心。1683 年，清帝國時期，此處成為臺灣對外的唯一「正口」，所有來往中國、日本、南洋的船隻均須取道於此，當時臺灣盛產蔗糖，商船運載出入，也多經此地輸往日本、菲律賓等地。此重要港口位於附圖中的何處？
(A)甲　(B)乙　(C)丙　(D)丁。

30. (　) 臺灣在 18 世紀以後，由於商業發展，行郊組織興盛。例如：「泉郊金長順」、「廈郊金振順」等，是當時最具代表的組織之一。請問：所謂「泉郊」和「廈郊」是以什麼條件作為區分？
(A)貿易區域　(B)商品類別　(C)商人祖籍　(D)商品產地。

31. (　) 清帝國前期，臺灣在經濟上有長足的進步，蓬勃發展。請問：當時臺灣的對外貿易中，與哪一地區的貿易往來最頻繁？(A)英國　(B)荷蘭　(C)中國大陸　(D)日本。

32. (　)「頂港（正港）有名聲，下港有出名。」這句臺灣俚語是強調產品非常出色或形容某項事物非常出名，傳遍了全臺灣，每個人都知道。其中的「正港」是指過去清廷對臺灣的移民與貿易採取嚴格的管制措施，貨物若不是從正港進入臺灣，表示沒有經過登記與課稅，也就是走私。因此「正港」也就引申成為「貨真價實」的意思。根據上文，下列哪一個港口不是兩岸對渡貿易下的「正港」？　(A)鹿耳門　(B)鹿港　(C)打狗　(D)八里坌。

二、題組，每題 2 分

■清帝國時期渡海來臺的移民以務農維生，灌溉水源的取得非常的重要，也是拓墾成敗的關鍵。因此在清朝興建了以下規模較大的水圳:(甲)曹公圳 (乙)八堡圳 (丙)貓霧揀圳 (丁)瑠公圳。

33. (　) 請問：何者是原住民與漢人合作建設的例子？ (A)甲 (B)乙 (C)丙 (D)丁。

34. (　) 請文:何者是清朝灌溉規模最大的水圳 ？(A)甲 (B)乙 (C)丙 (D)丁。

35. (　) 請文:何者是清朝由官方主導興建的水圳 ？(A)甲 (B)乙 (C)丙 (D)丁。

36. (　) 上述，清帝國時期(甲)(乙)　(丙)(丁)四個臺灣的水圳，由北至南的排列，何者正確？
(A)　甲丙乙丁 (B)甲乙丙丁 (C)甲丁乙丙 (D)丁丙乙甲

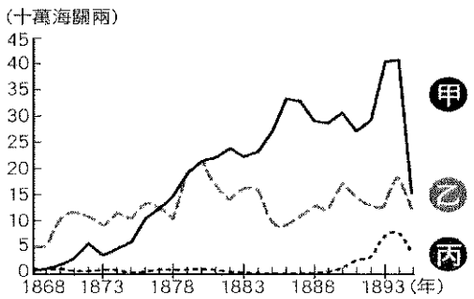

■附圖是臺灣開港通商後主要商品出口值比較圖。請問：

37. (　) 甲是開港通商後，臺灣最大宗輸出品，該項商品是下列何者？　(A)茶葉　(B)蔗糖　(C)樟腦　(D)稻米。

38. (　)此三項商品中，主要由淡水出口的商品有哪些？　(A)甲乙　(B)甲丙　(C)乙丙　(D)甲乙丙。

39. (　)產量曾居世界第一的是哪一個商品？　(A)鴉片　(B)樟腦　(C)茶葉　(D)蔗糖。

■人難免會有無助的時候，有些人因而求助神明，希望得到神明的指引，但臺灣俗語說：「有著神，也著人」，人固然在某些時候需要宗教慰藉，但也不能過度依賴神明。清代的臺灣是移民社會，宗教在漢人生活中具有穩定人心的力量。請問：

40. (　)屏東縣東港鎮三年一度的「燒王船」祭禮，是為了要祭拜哪一神明？　(A)王爺　(B)媽祖　(C)土地公　(D)三山國王。

41. (　)臺灣民間認為厲鬼是指橫死、冤死的亡魂，必須祭拜，免得擾人。祭祀這些無主孤魂的是哪一種信仰？(A)城隍爺　(B)有應公　(C)土地公　(D)閻羅王。

42. (　)接上題，台灣這些無主孤魂的信仰，反映台灣移民社會有哪一特色？　(A)男女比例失衡　(B)民變、械鬥頻繁 (C)漢人原住民爭奪土地　(D)外國勢力入侵。

43. (　)隨著清代漢人開墾範圍的擴大，從保護航海的神祇轉而成為拓墾、捕魚、行商等方面的守護神，最後成為全臺各地普遍信奉的神明是下列何者？　(A)開漳聖王　(B)三山國王　(C)王爺　(D)媽祖。

■臺灣歷經過不同政權的統治，從荷西時期到清領期間的進出口貿易，每個階段都有不同的變化，子芸整理了不同政權在「經濟」發展的變化的重點筆記。請依照下表的筆記，回答問題:

統治時期	出口商品	進口商品
(甲)荷治時期	米、糖、鹿皮	絲綢、瓷器
(乙)鄭氏時期	糖、鹿皮	絲綢、瓷器、○
(丙)清領前期	米、糖	藥材、紡織品
(丁)清領後期	茶、糖、樟腦	☆、紡織品

44. (　) 請問：筆記中的 ○，是指哪一項商品？ (A)軍用品 (B)紡織品 (C)鴉片 (D)茶葉。

45. (　) 請問：筆記中的 ☆，是指哪一項商品？ (A)軍用品 (B)紡織品 (C)鴉片 (D)茶葉。

46. (　) 請問：筆記中可以看出哪一項，從荷治時期到清朝都是出口的重要商品？ (A)茶葉 (B)蔗糖 (C)鹿皮(D)稻米。

■李老師在上課時，提供下列三則資料。請閱讀下列資料回答題目：

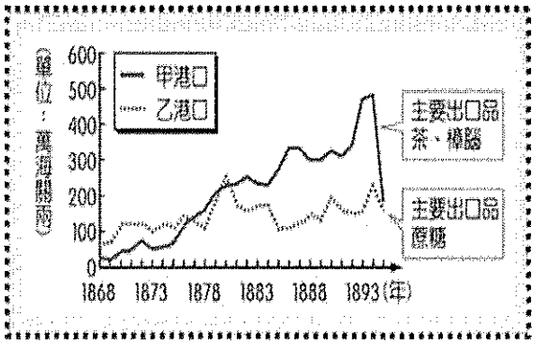

資料一：　臺灣某時期起，兩大港口的海關出口值統計圖。

資料二：臺灣山林盛產樟樹，樟木是造船最好的原料之一，工匠除採伐樟木外，也生產樟腦。然而，清帝國的政策是禁止私入山林伐木製腦，形成官方獨占專賣。臺灣開港後，外商因樟腦是製造火藥的原料，紛紛來臺，不顧清廷禁令購買樟腦，因此數次引發衝突，英國也派軍介入。禁令廢除後，清廷更是無法遏止樟腦的私製及外商勢力的介入。

資料三：本市港口在開港通商後，漸漸自漁港轉型為商港。1860 年代初期，正式開放成為國際貿易港，出口貨物以蔗糖為主。1879 年，英國政府在港口北側山丘，興建領事館處理商務。1880 年代前期，臺灣蔗糖產量與對外出口量達到高峰。不料因被法國海軍封鎖港口一段時間，導致糖價暴跌，使得臺灣糖業受挫。

47. (　) 由資料一，圖中內容判斷，甲港口最可能位於臺灣何處？
(A)北部 (B)中部 (C)南部 (D)東部。

48. (　) 清帝國晚期，清廷無法遏止樟腦的私製及外商勢力的介入，主因是哪一項禁令正式廢除？
(A)原漢通婚 (B)海禁政策 (C)渡臺禁令 (D)劃界封山

49. (　) 資料三的內容是用於說明資料一「乙港口」的數據變化。請問：資料一的「乙港口」應為下列何者？
(A)安平 (B)淡水 (C)雞籠 (D)打狗

50. (　) 請由這三則資料判斷李老師上課的主題，最有可能是下列何者？
(A)18 世紀臺灣農業
(B)19 世紀臺灣漁業
(C)清代開港通商後的發展
(D)清代的林業與開發

《試題結束，請再詳細檢查》